Connaître les différentes méthodes pour reproduire une figure par symétrie axiale : Non acquis ☐ Partiellement acquis ☐ Acquis ☐ Dépassé ☐
Reconnaître si une figure présente un axe de symétrie (à trouver) : Non acquis ☐ Partiellement acquis ☐ Acquis ☐ Dépassé ☐
Compléter une figure pour qu'elle soit symétrique par rapport à un axe donné : Non acquis ☐ Partiellement acquis ☐ Acquis ☐ Dépassé ☐

Nom et prénom		Date	

Evaluation GEOM 8

Exercice n°1 : Réponds à la question suivante. Quelles sont les trois méthodes que l'on peut utiliser pour reproduire une figure par symétrie axiale ?

……..

……..

……..

Exercice n°2 : Trouve les axes de symétrie de chaque figure et trace-les. Les figures peuvent avoir un ou plusieurs axes de symétrie.

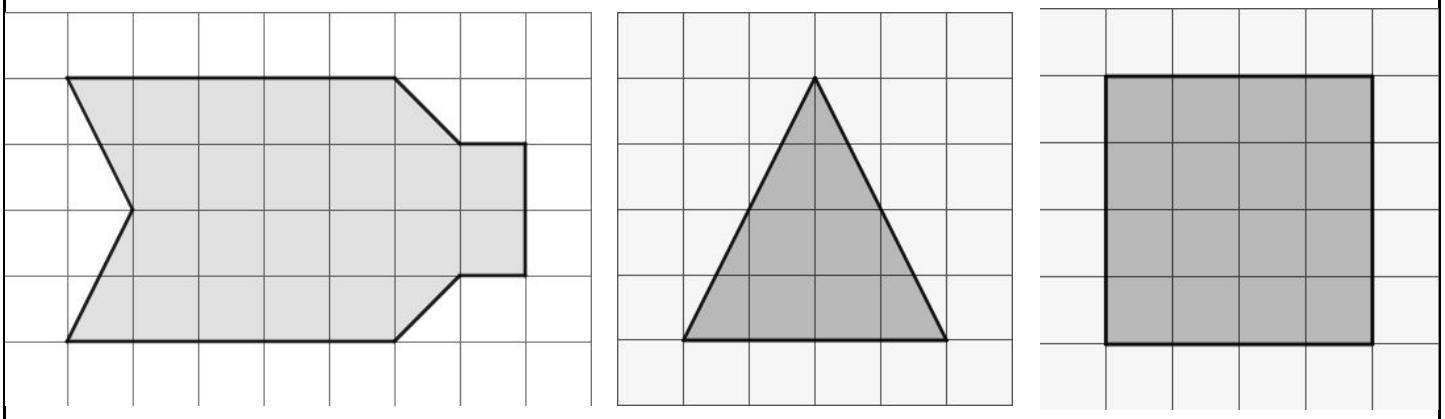

Exercice n°3 : reproduis cette figure pour que la droite (d) soit un axe de symétrie.

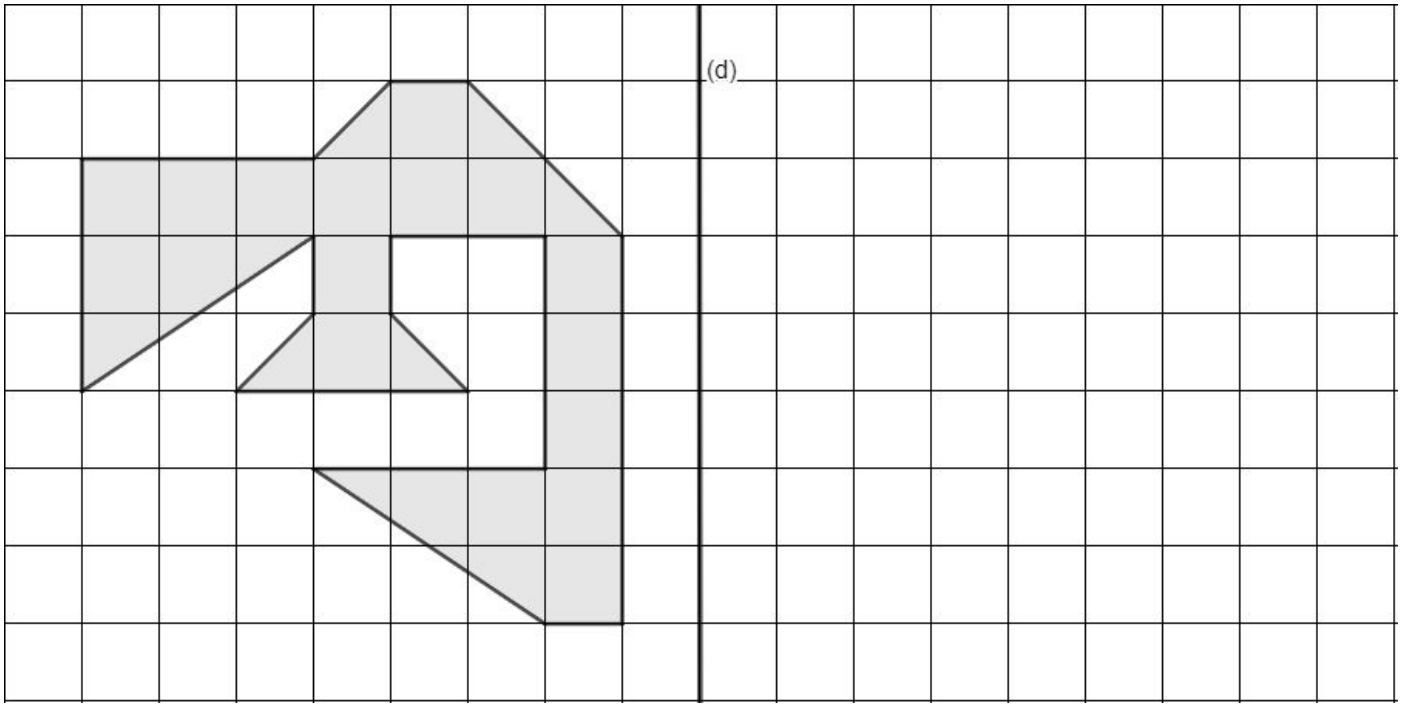