Prénoms : …….. Date : ……

DES TRIANGLES PARTICULIERS

PHASE 1 Utilise le matériel indiqué par le maitre ou la maitresse.

Avec ton équipier, rédigez, sur une feuille de papier, un message qui doit permettre à une autre équipe de retrouver le triangle que le maitre ou la maitresse vous a attribué.
Le message ne doit pas comporter la lettre désignant le triangle, de dessins et d'indications sur la position du triangle sur la page. Il ne doit comporter que des mots.

MA RECHERCHE AIDE 96

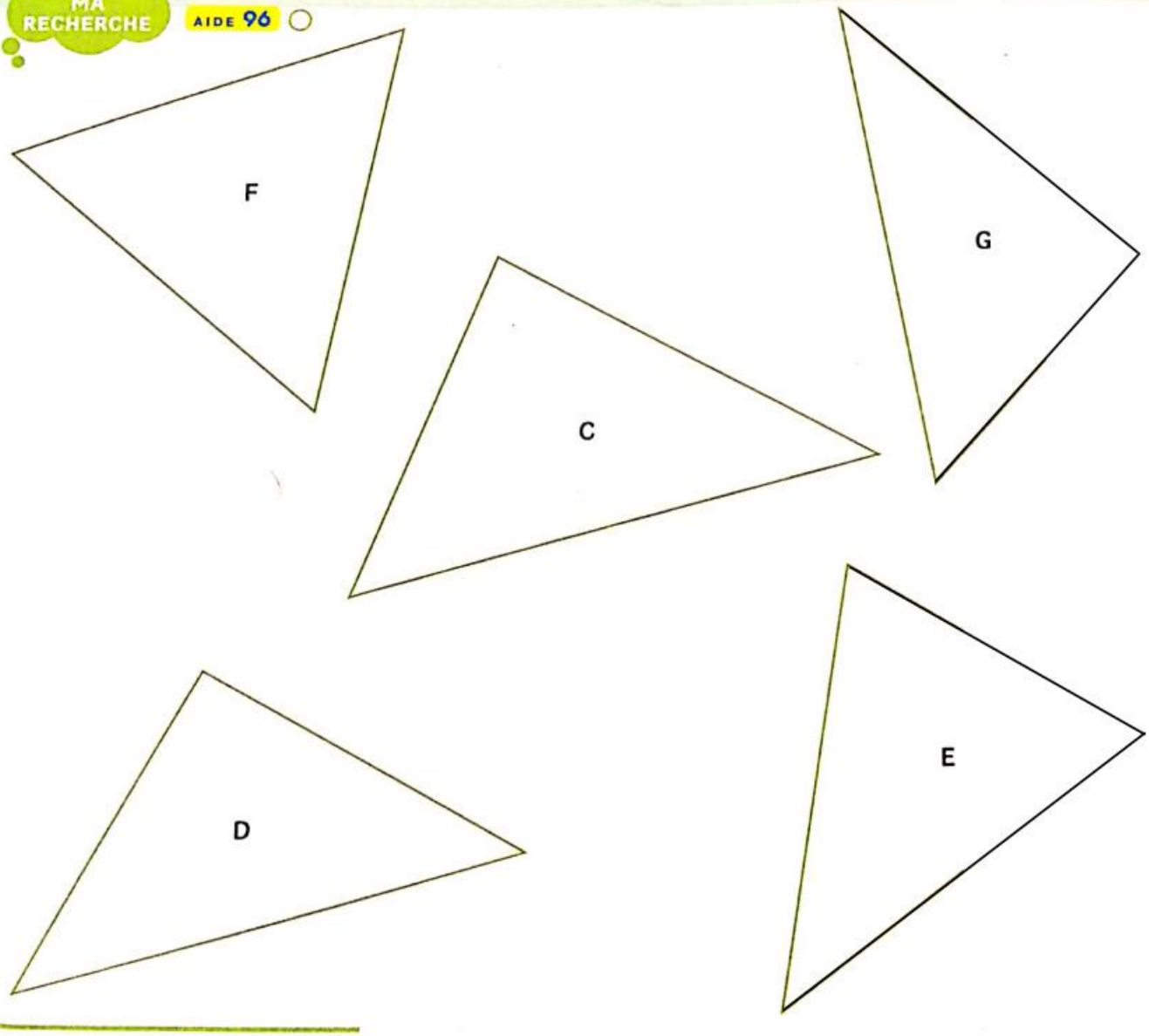

<u>Avec ce message, devinez quel est le triangle que nous vous décrivons.</u>

……

……

……

……

Notre réponse : ……

TRIANGLES	ANGLES	CÔTÉS
triangle C : 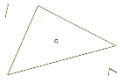		
triangle D : 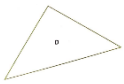		
triangle E : 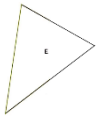		
triangle F : 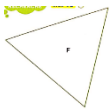		
triangle G : 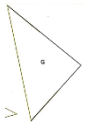		

TRIANGLES	ANGLES	CÔTÉS
triangle C : 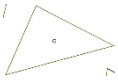		
triangle D : 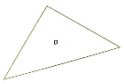		
triangle E : 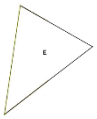		
triangle F : 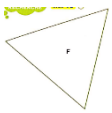		
triangle G : 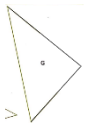		

TRIANGLES	ANGLES	CÔTÉS
triangle C : 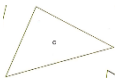		
triangle D : 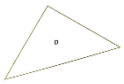		
triangle E : 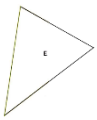		
triangle F : 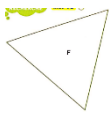		
triangle G : 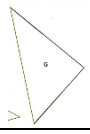		